Liście

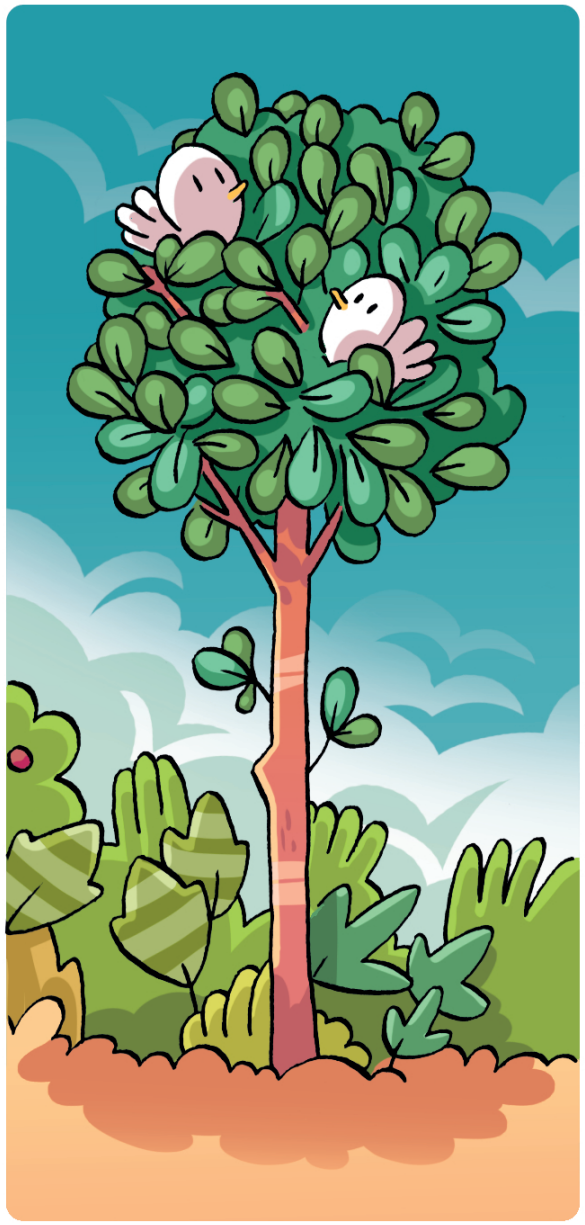

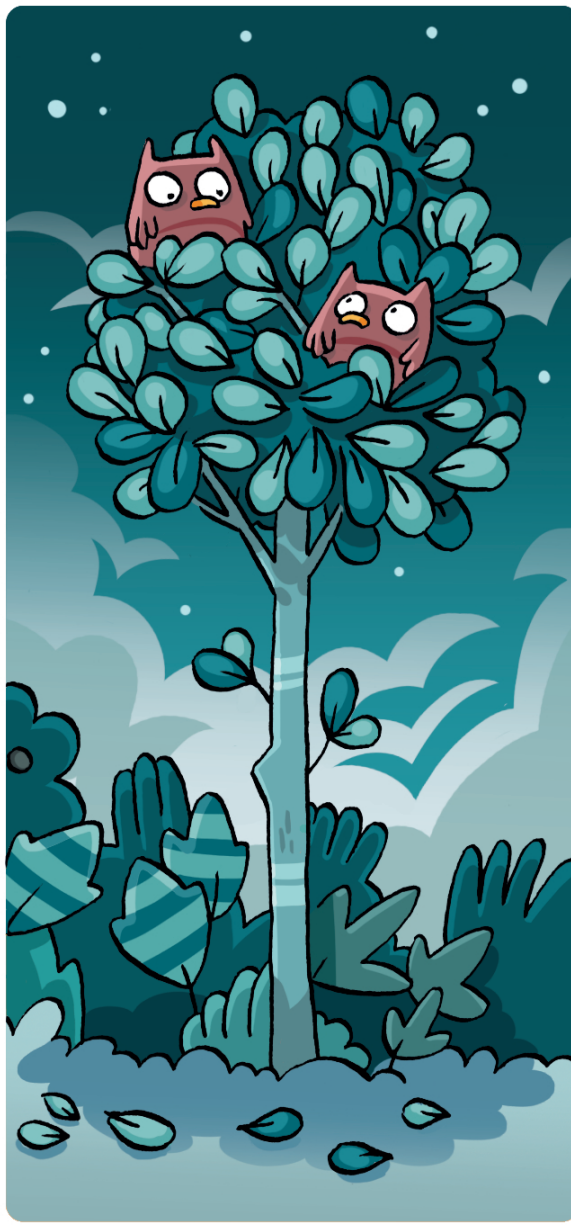

Tej nocy sześć liści opadło, a sześć innych wyrosło. Znajdź je!

Na łące

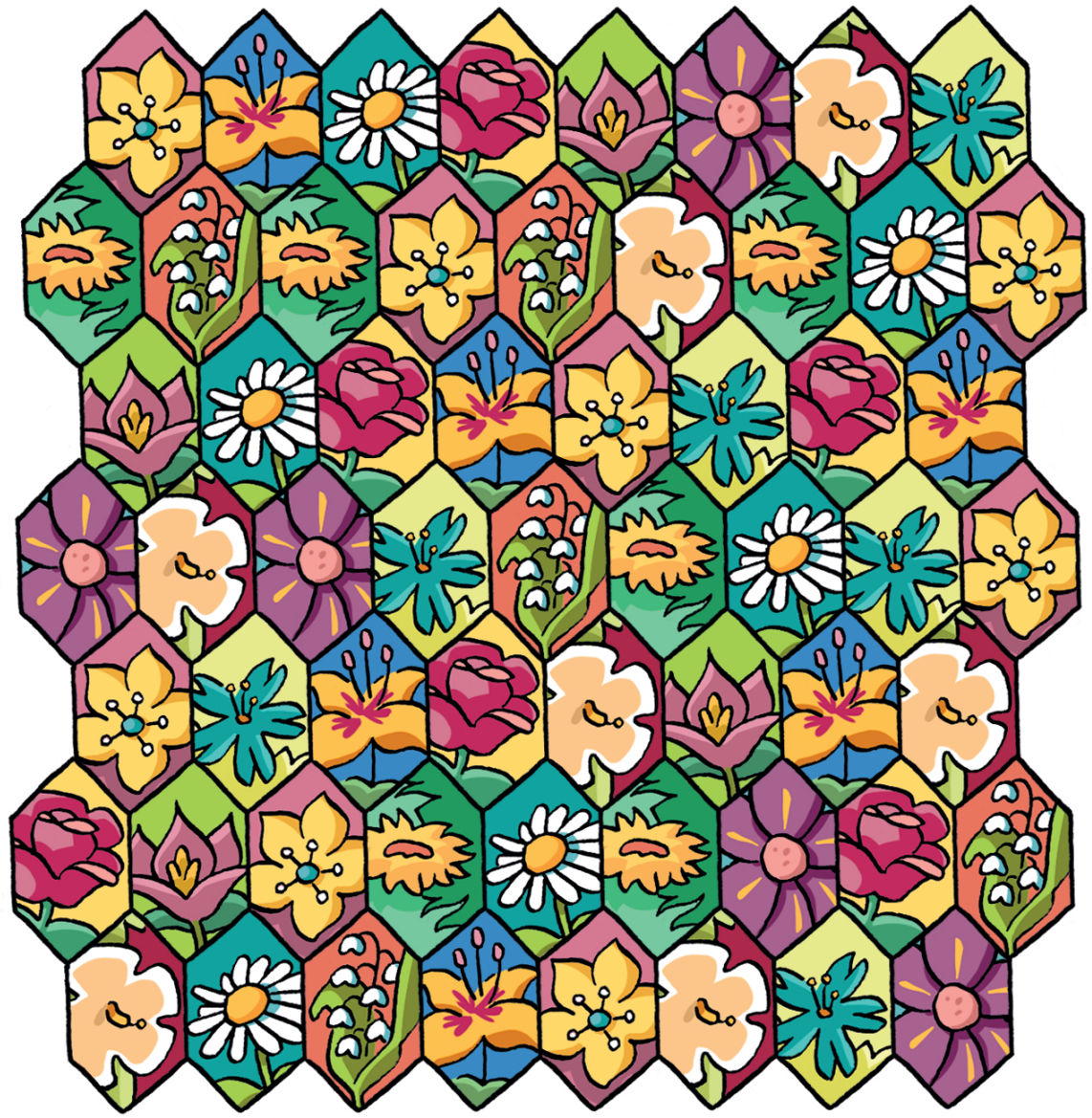

Tylko dziesięć kwiatów ma wokół siebie po sześć kwiatów, z których każdy jest inny. Znajdziesz je?

Astronauta

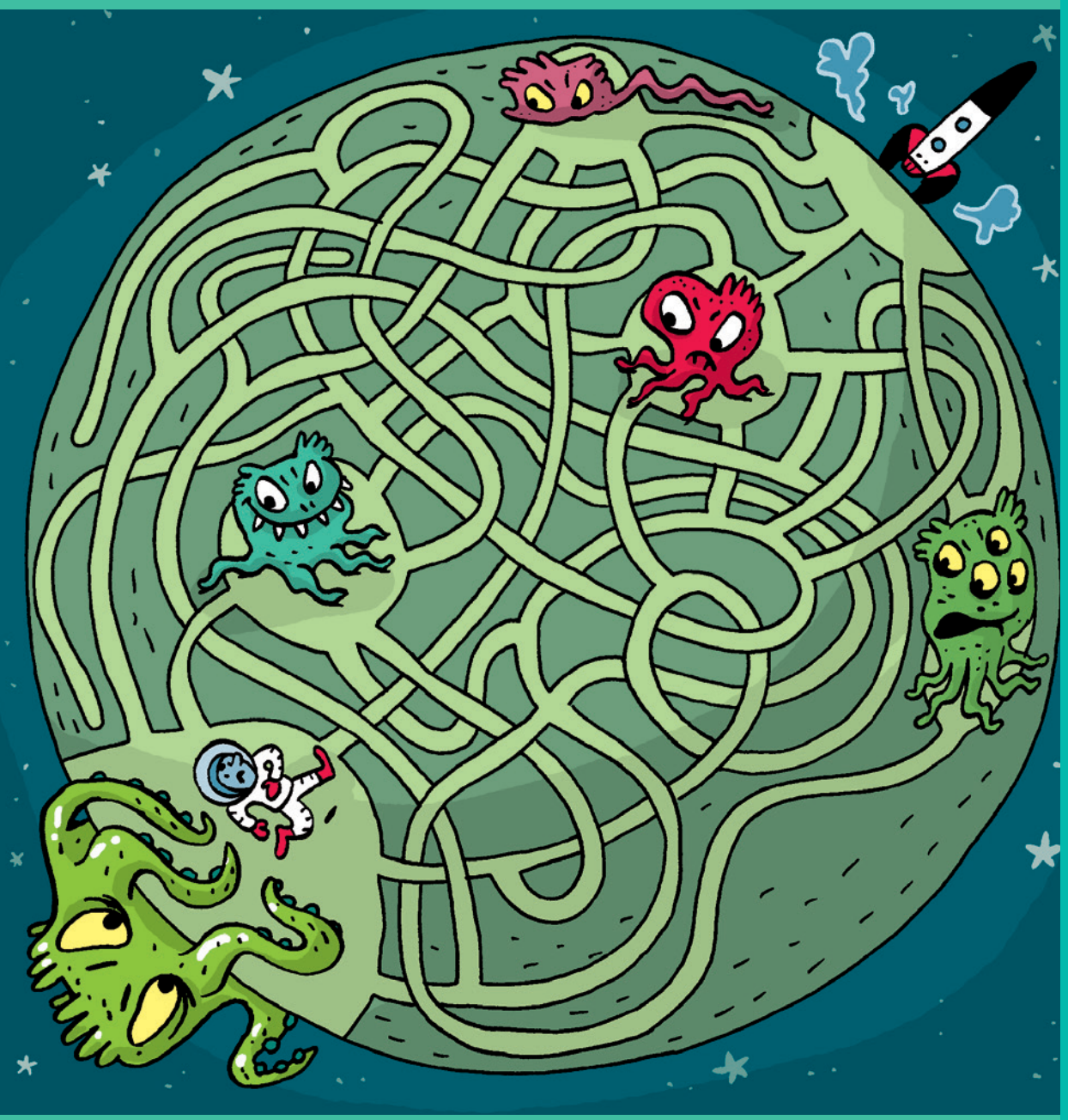

Musisz odlecieć z tej planety.
Tylko nie daj się zjeść, zanim wystartujesz...

Układanki z zapałek

1.

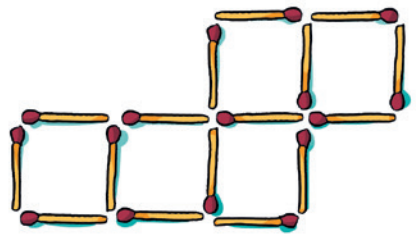

Przenieś w inne miejsce dwie zapałki, żeby uzyskać cztery kwadraty.

2.

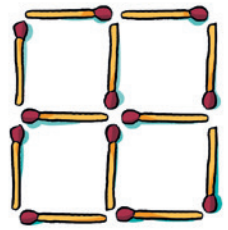

Przenieś w inne miejsce trzy zapałki, żeby uzyskać trzy kwadraty.

3.

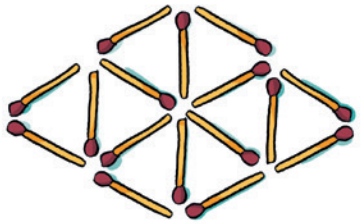

Usuń cztery zapałki, żeby uzyskać cztery jednakowe trójkąty.

4.

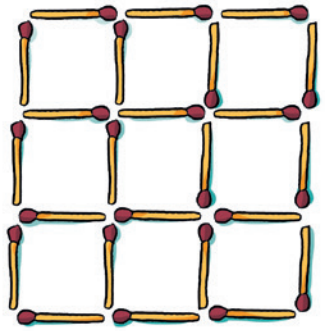

Usuń cztery zapałki, żeby uzyskać pięć jednakowych kwadratów.

5.

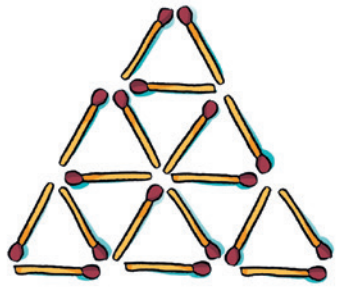

Usuń cztery zapałki, żeby uzyskać pięć trójkątów.

6.

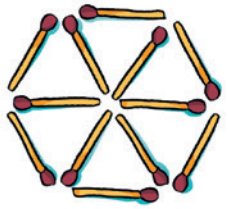

Przenieś w inne miejsce cztery zapałki, żeby uzyskać trzy trójkąty.

Ciąg logiczny

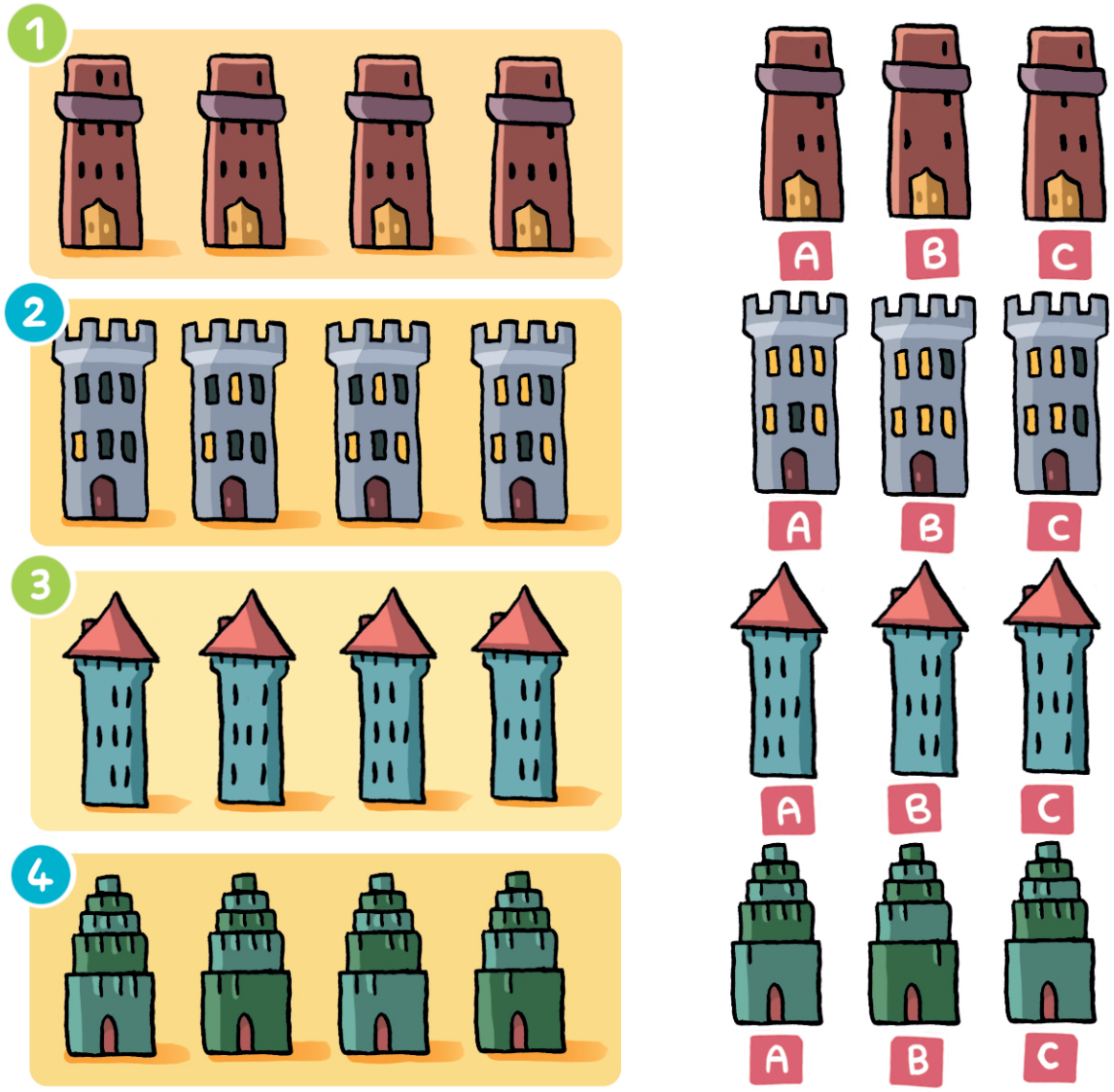

Cztery wieże na każdym obrazku tworzą ciąg logiczny.
Która wieża uzupełni ten ciąg: A, B czy C?

Archeolog

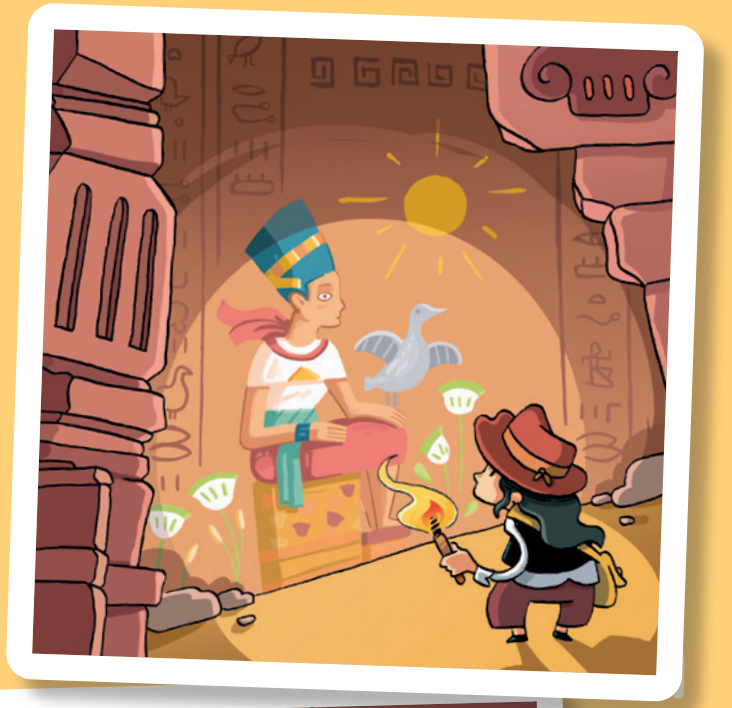

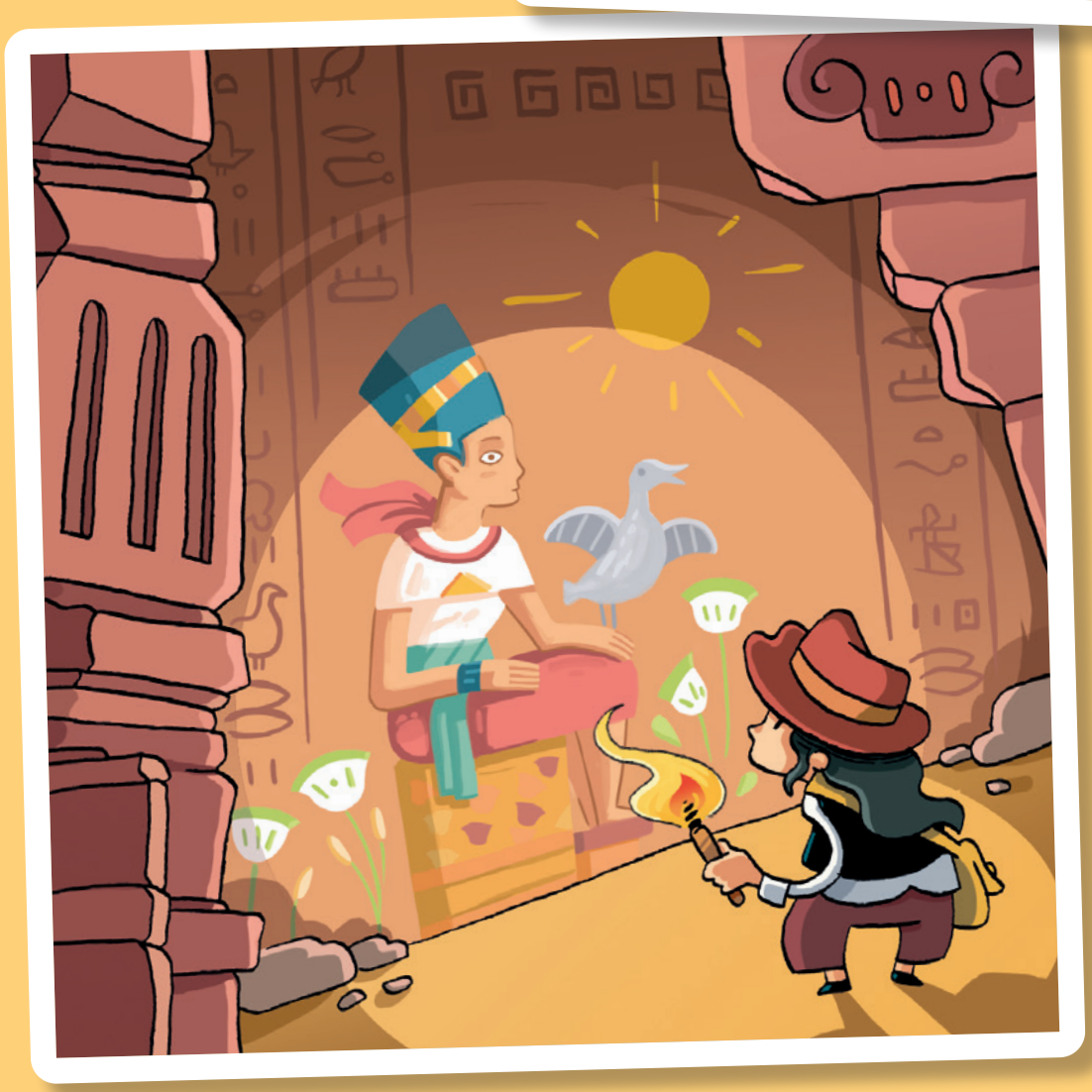

Te dwa obrazki różnią się dziesięcioma szczegółami.
Wytęż wzrok!